다시 찾은 우애

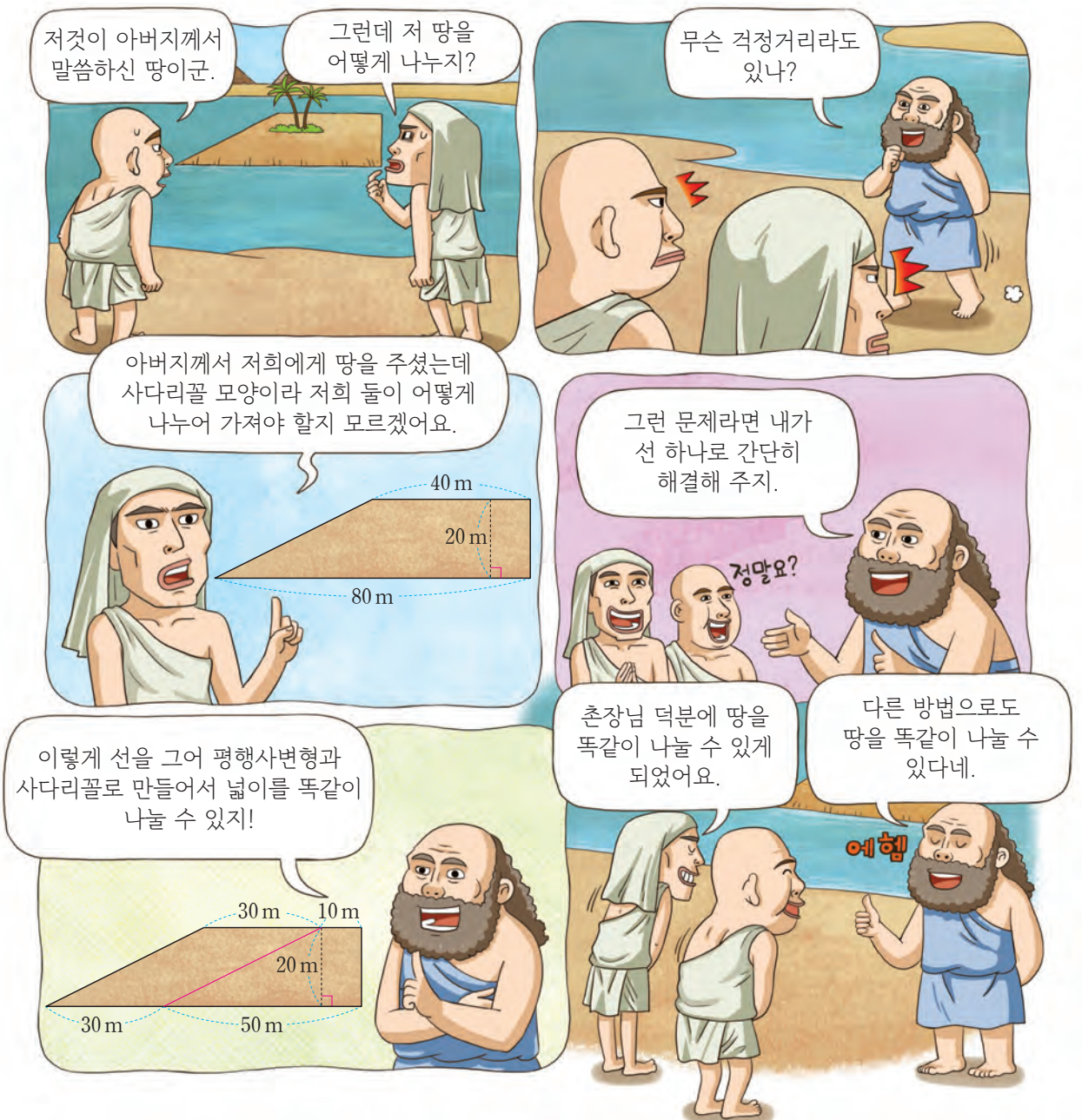

이 단원의 공부 되돌아보기		상	중	하
	공부를 스스로 했나요?			
	다각형의 둘레와 넓이를 잘 이해했나요?			
	수학책에서 관련 내용을 찾아서 공부했나요?			